جديد

بستان الرياضيات

الكتاب الأول

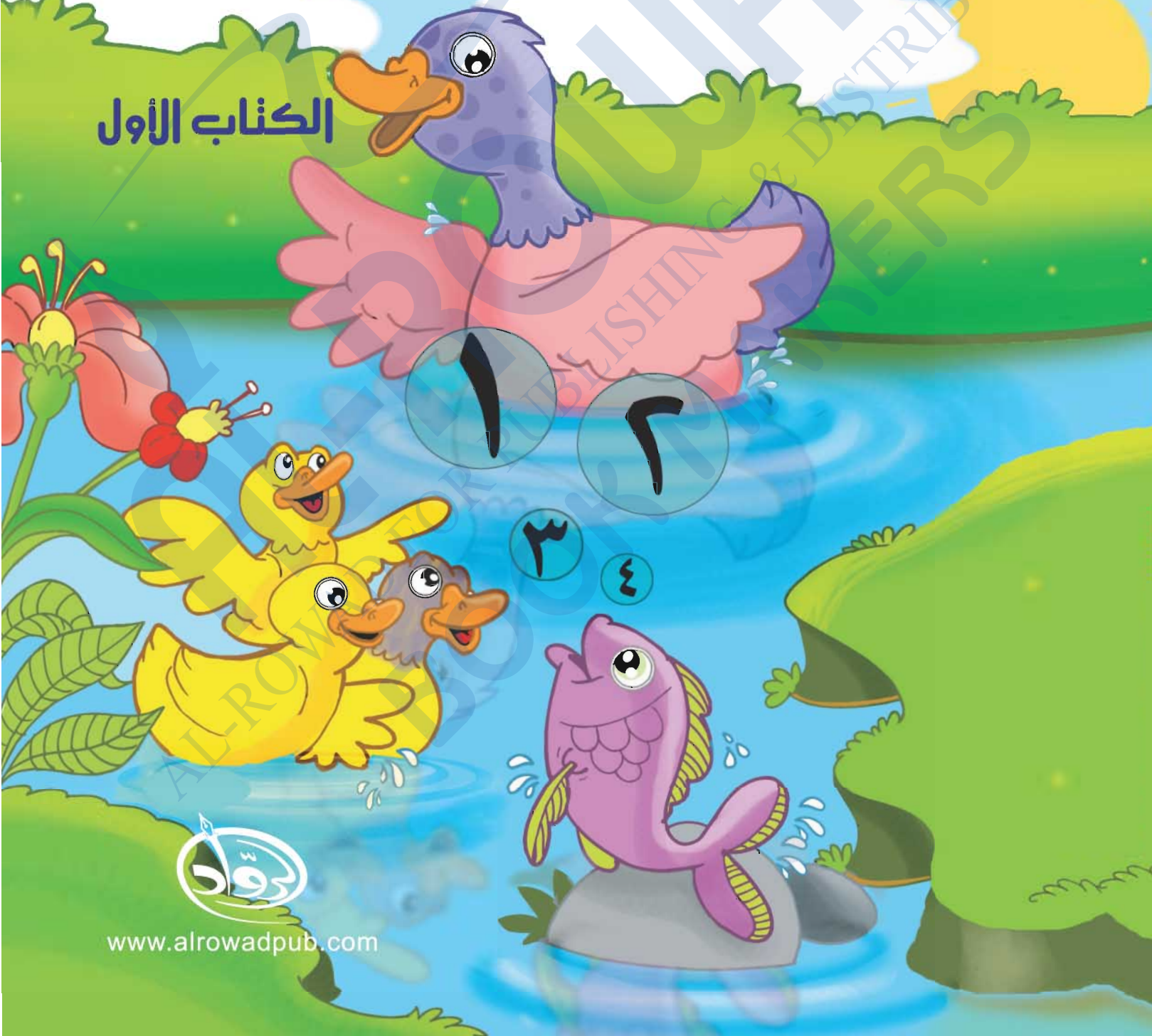

الرواد
www.alrowadpub.com

AL-ROWAD FOR PUBLISHING & DISTRIBUTION
AL-ROWAD BOOKSELLERS

وصّل :

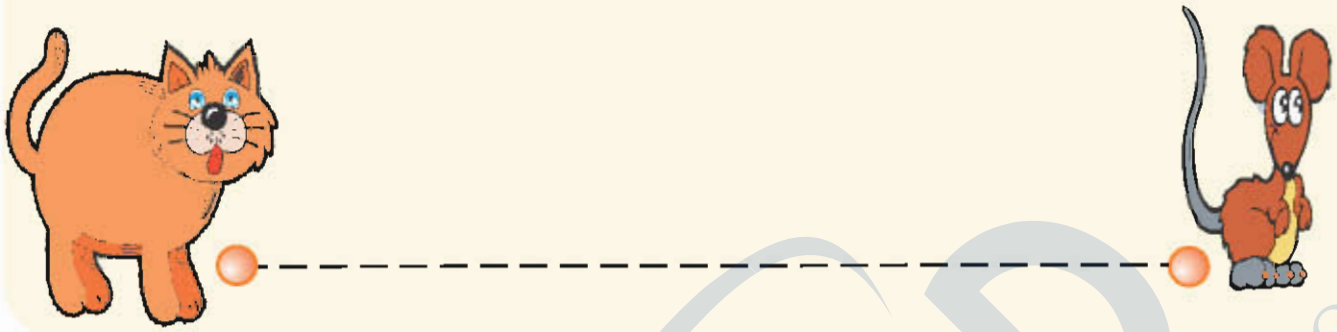

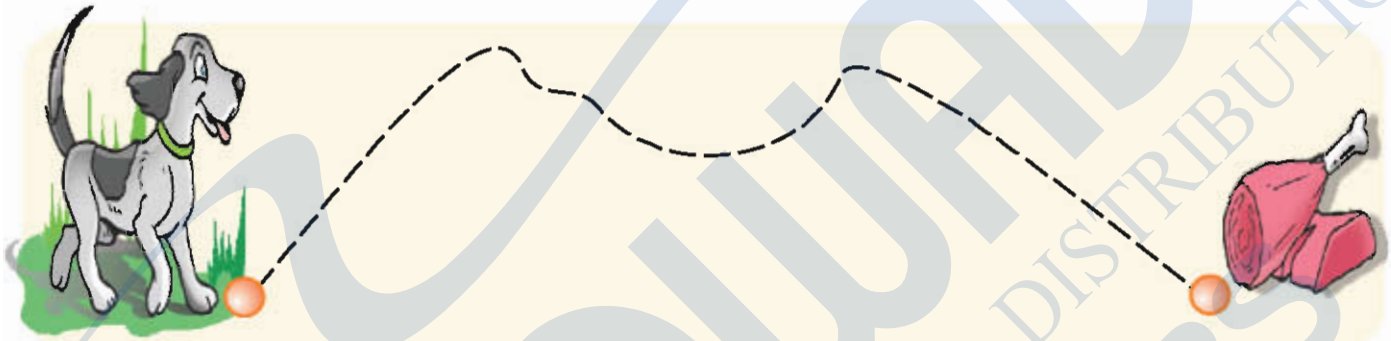

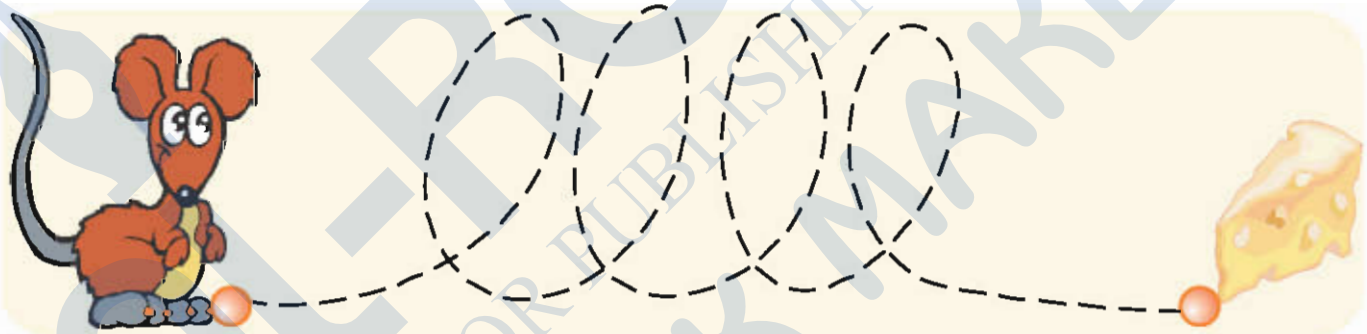

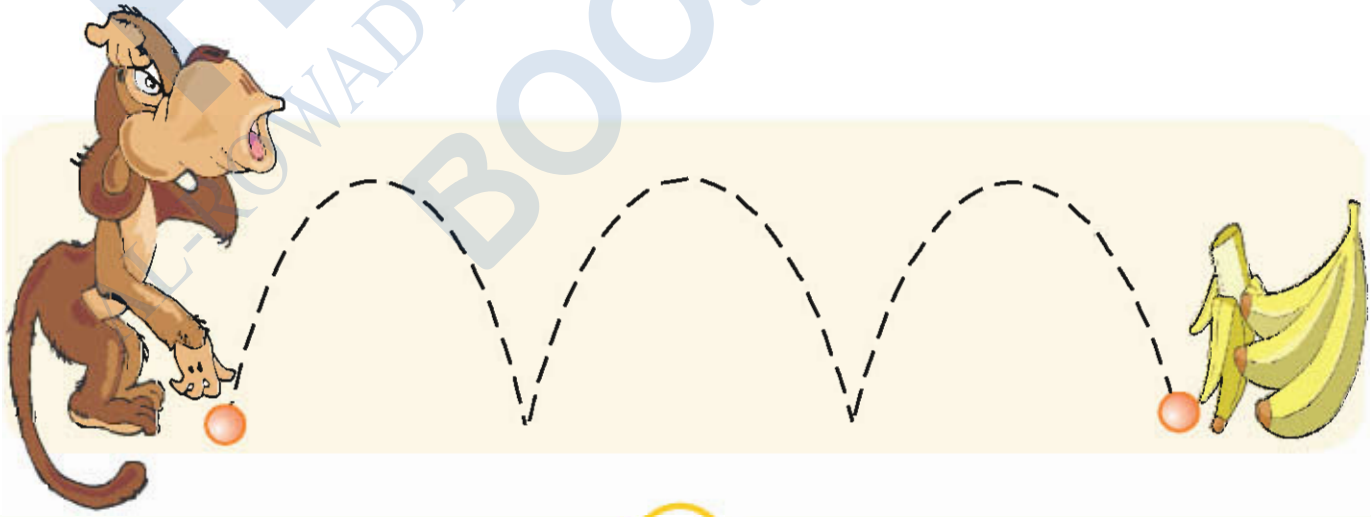

AL-RAWAD FOR PUBLISHING & DISTRIBUTION
BOOK MAKERS

الألوان :

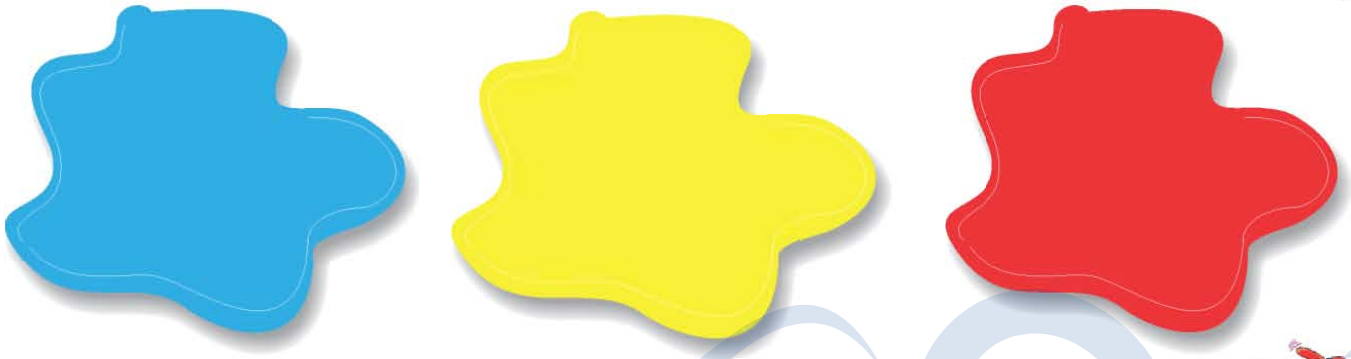

وصّـل:

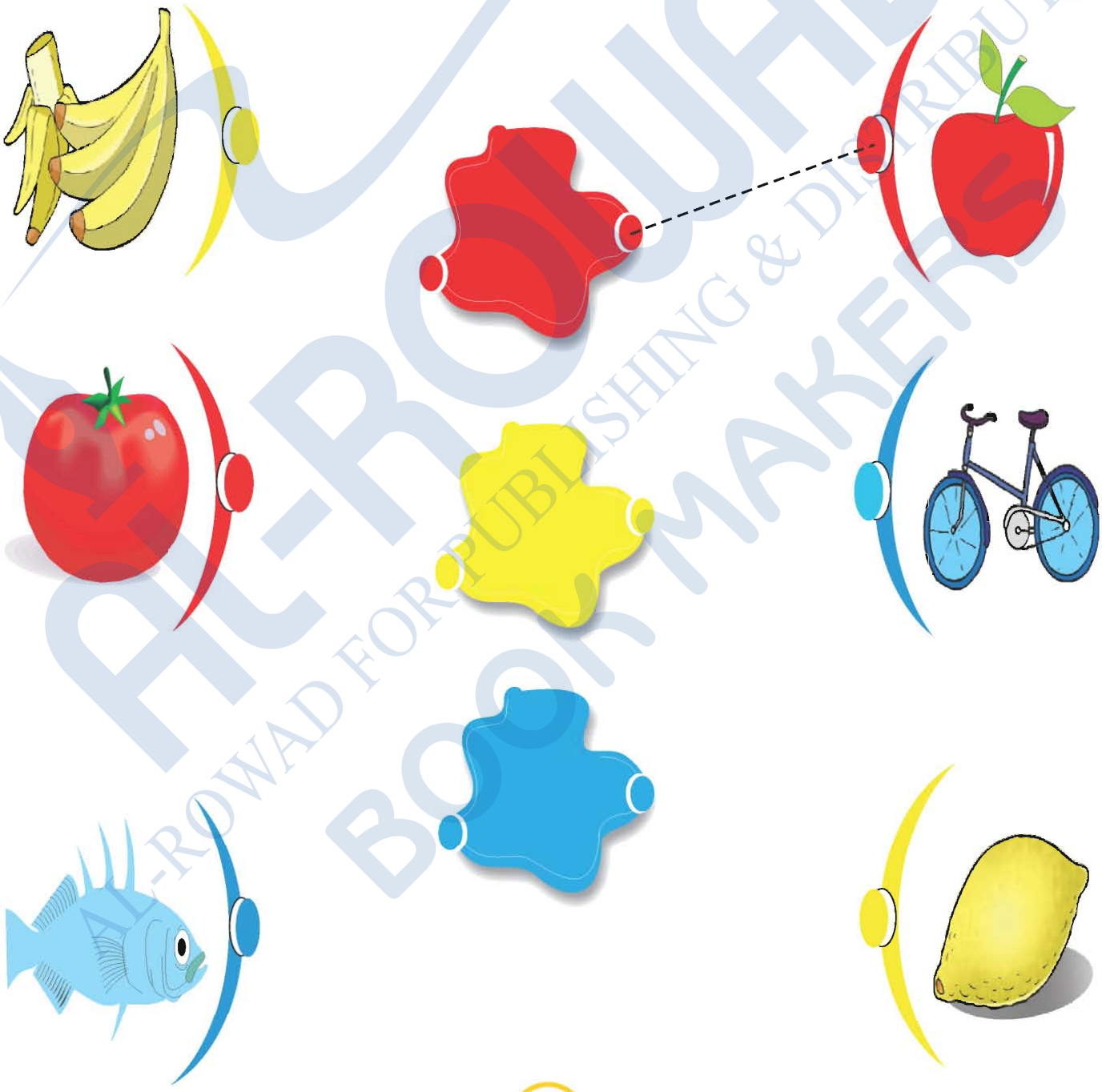

AL-ROWAD BOOK MAKERS
AL-ROWAD FOR PUBLISHING & DISTRIBUTION

الأشكال:

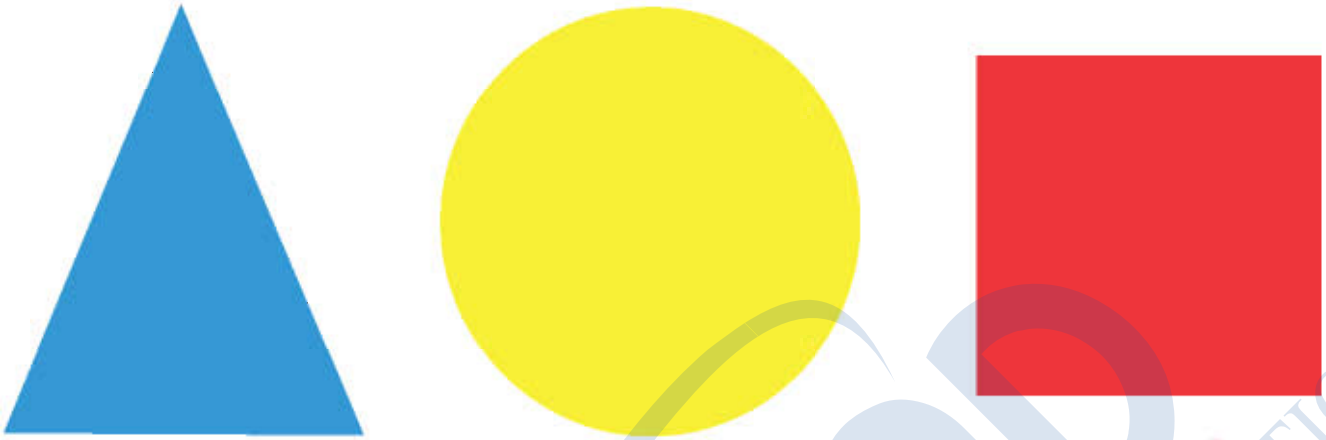

وصّل ولوّن :

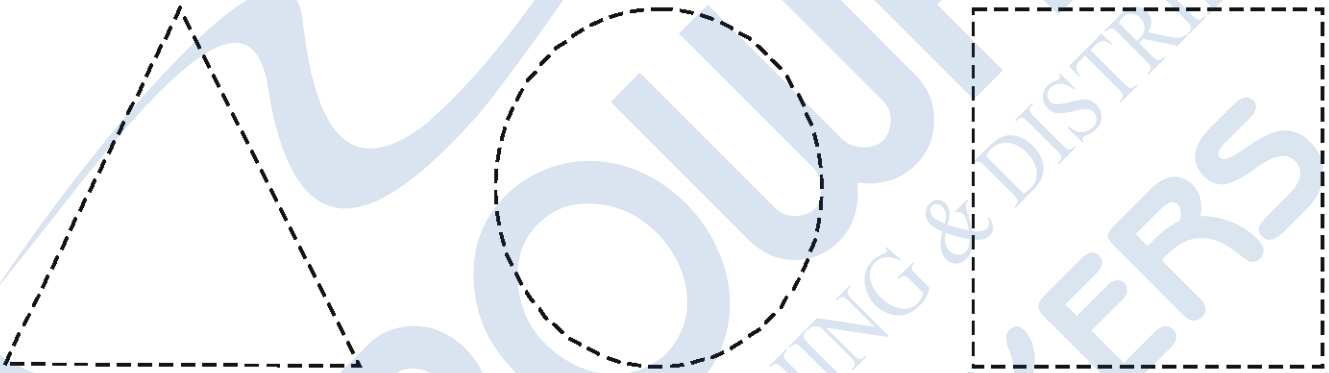

لــوّن :

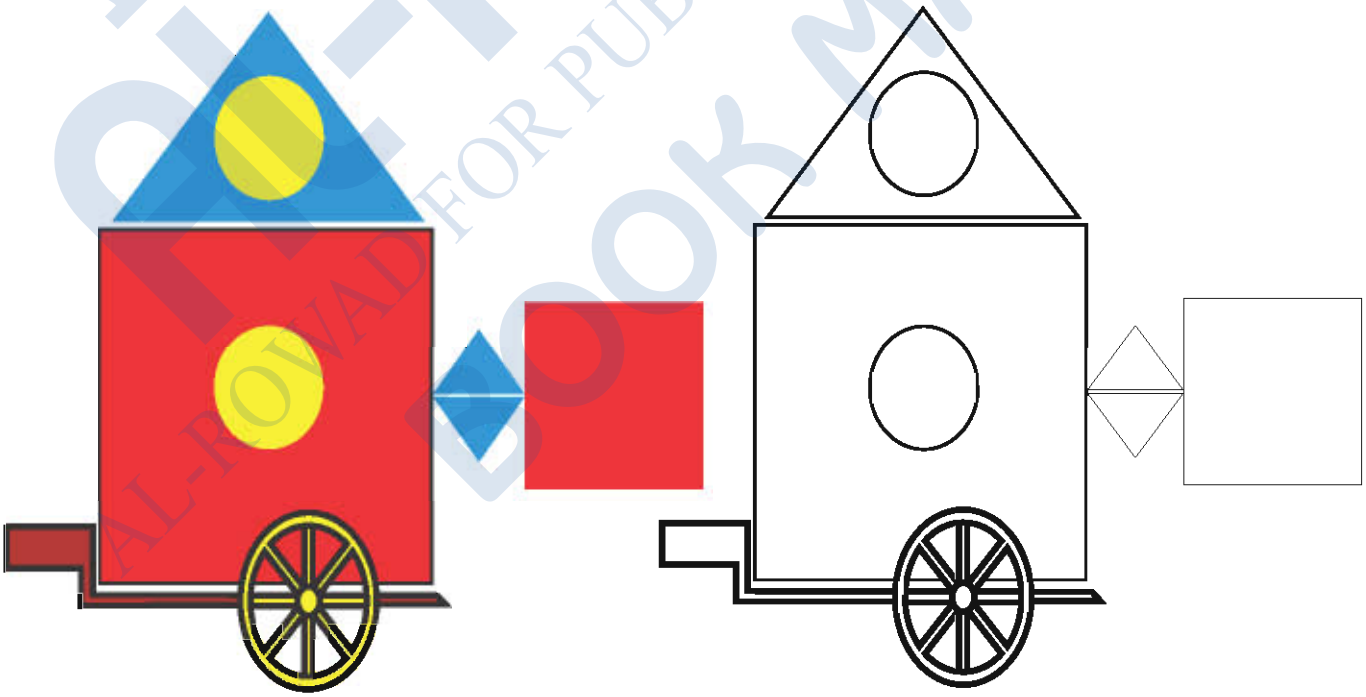

AL-ROWAD FOR PUBLISHING & DISTRIBUTION
BOOK MAKERS

التشابه:

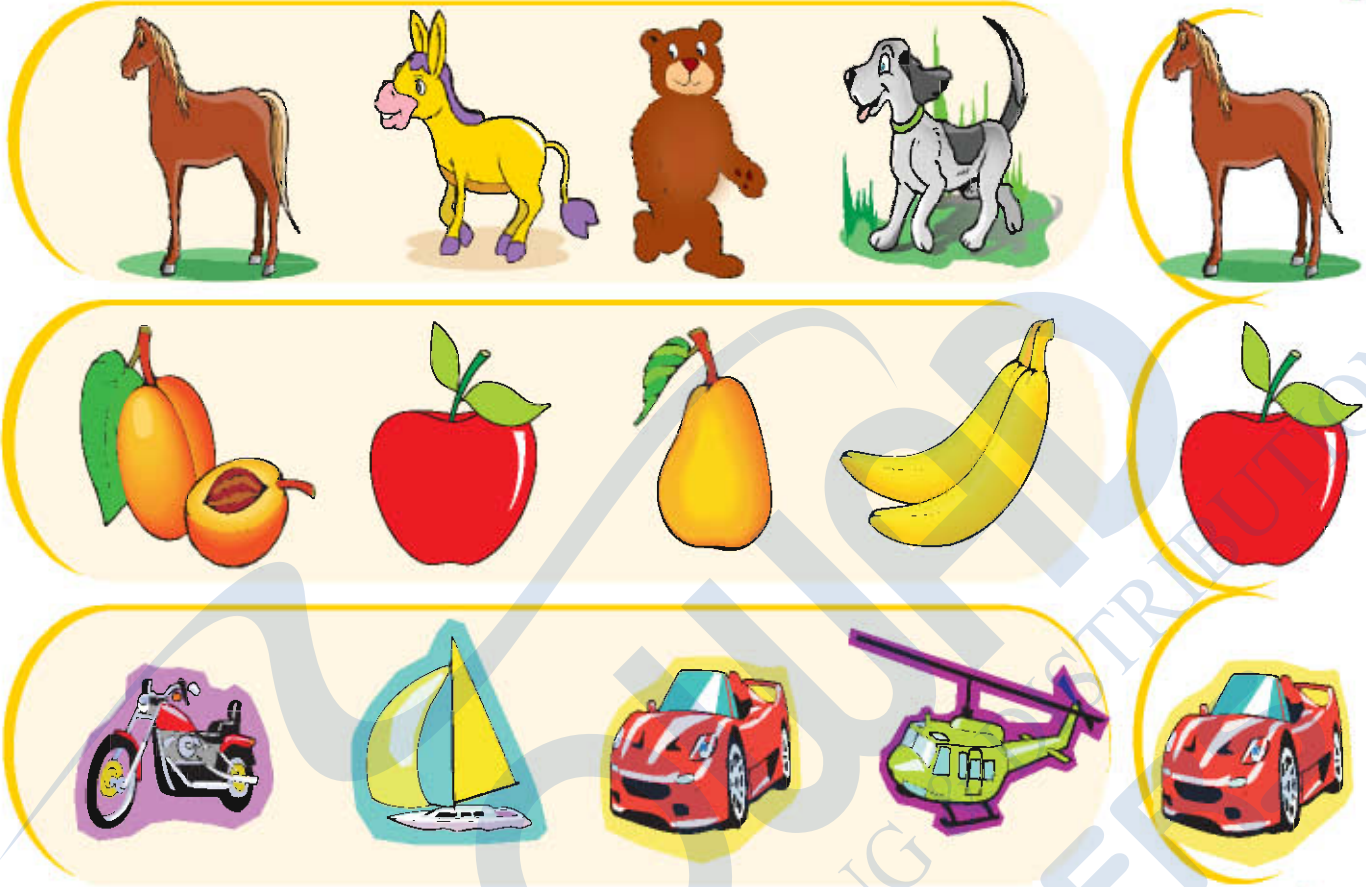

الإختلاف :

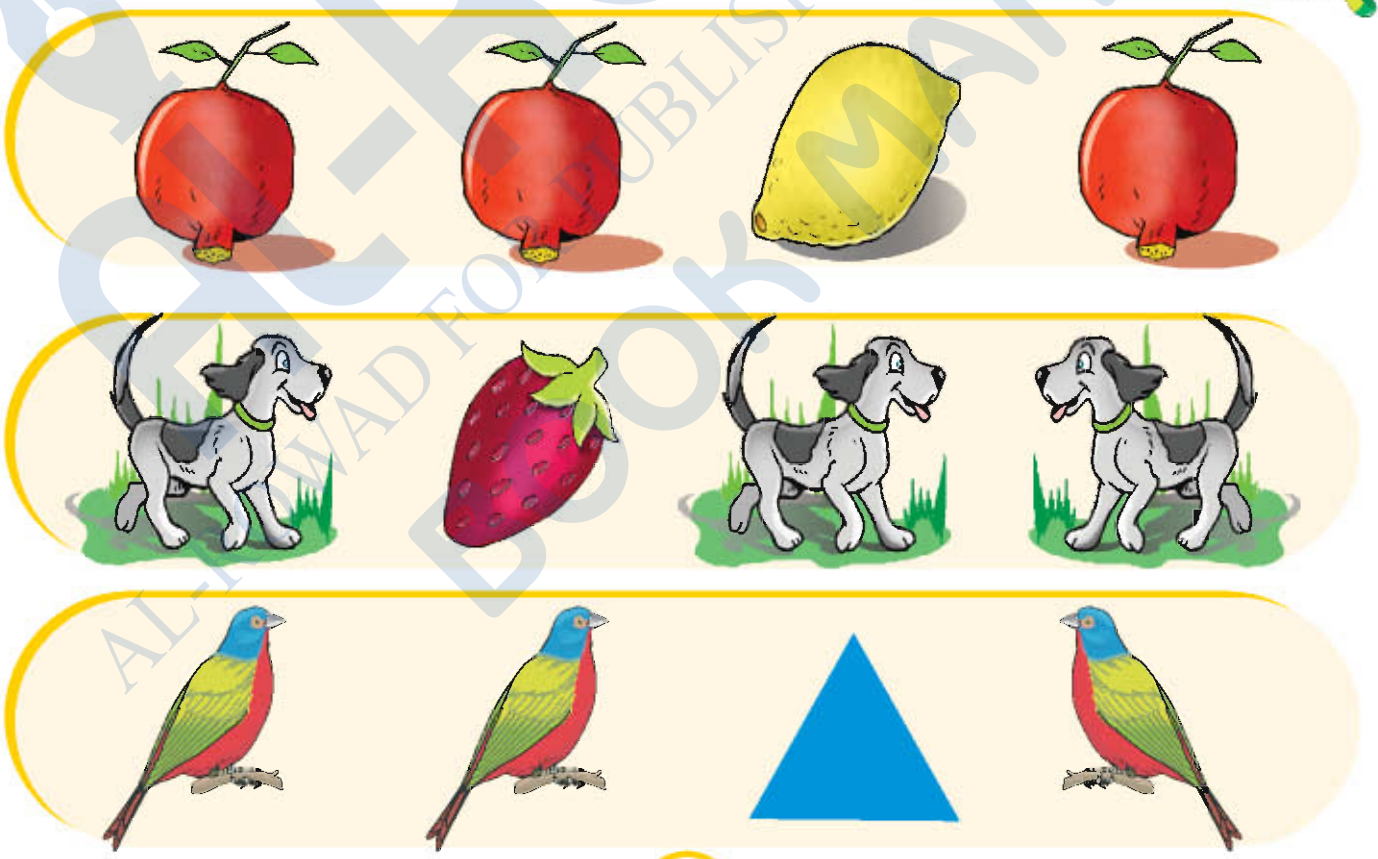

AL-RAWAD FOR PUBLISHING & DISTRIBUTION
BOOK MARKET

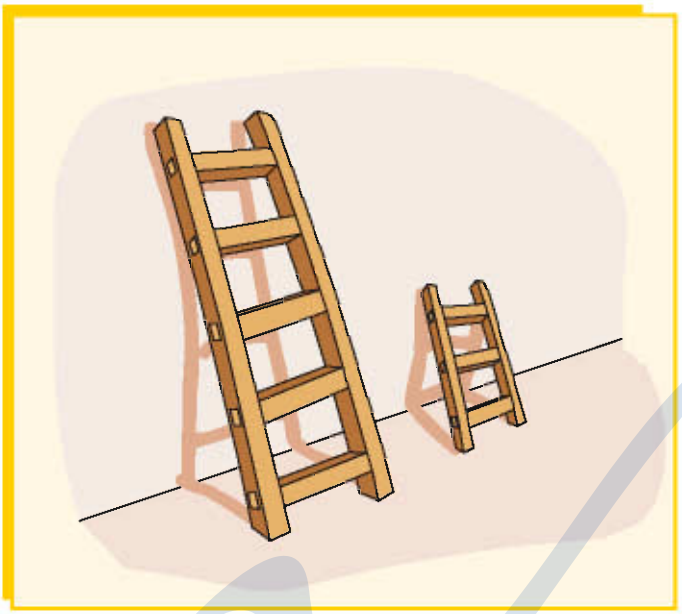

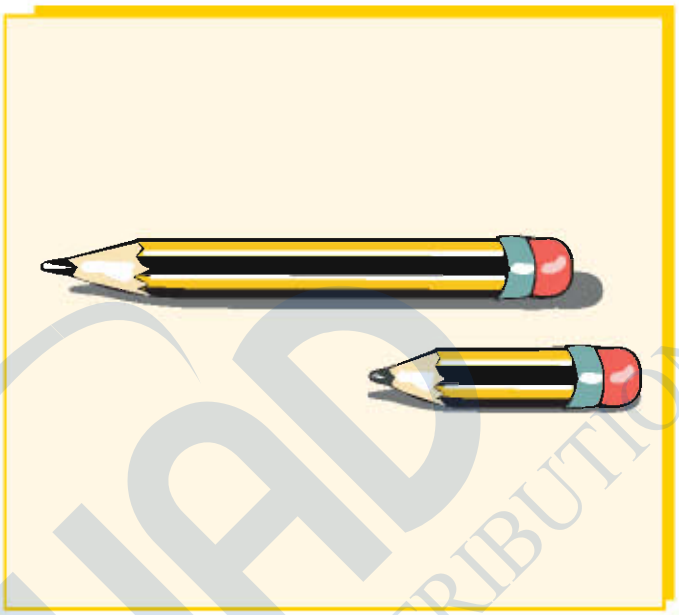

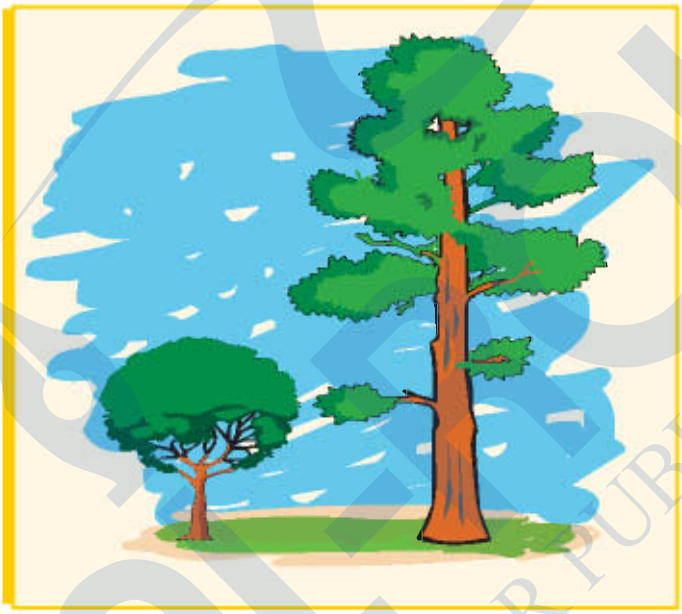

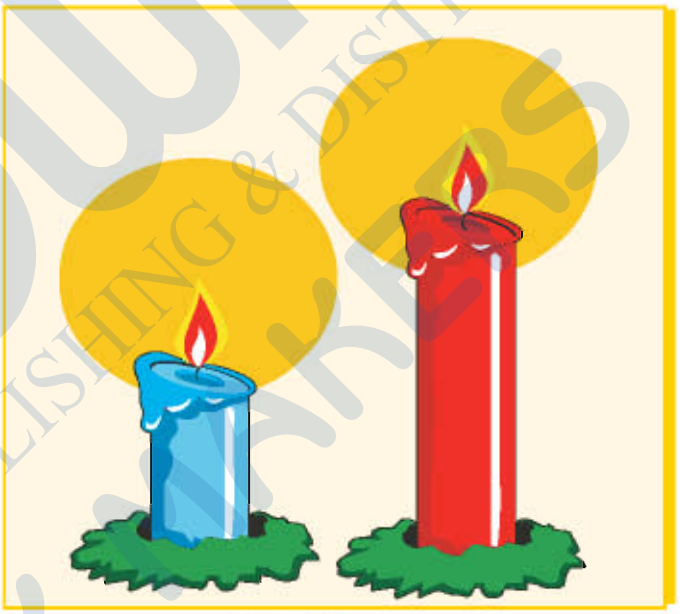

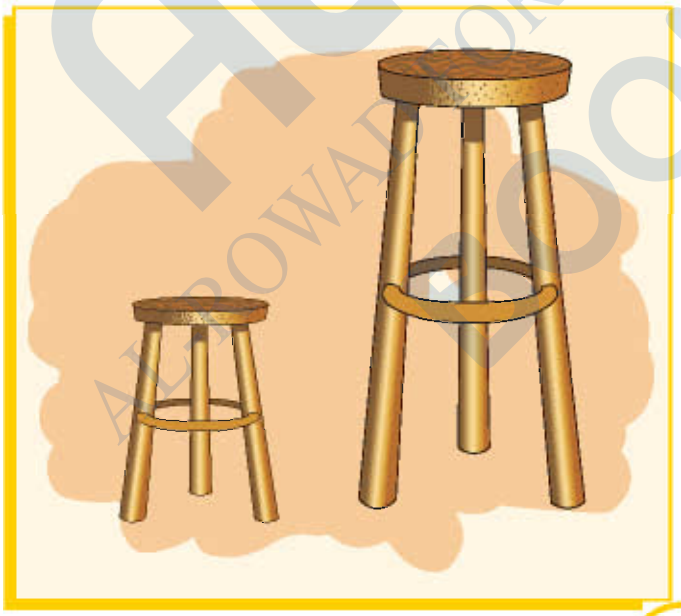

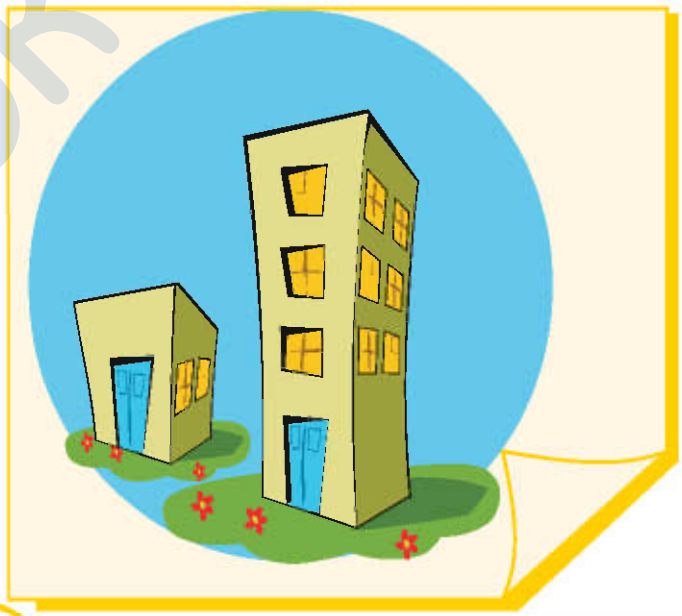

AL RAWAD BOOK MAKERS
ALRAWAD FOR PUBLISHING & DISTRIBUTION

تعلم :

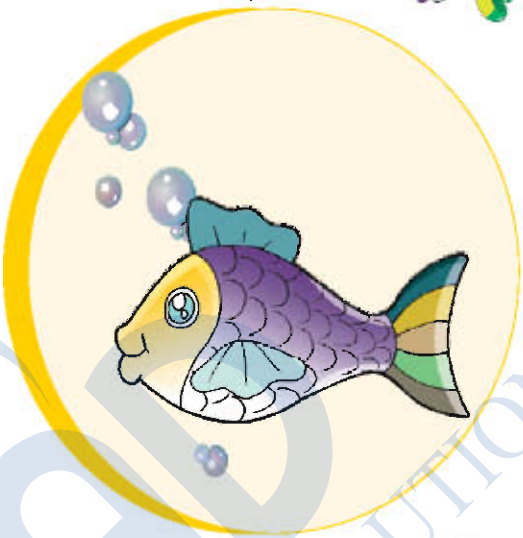

١

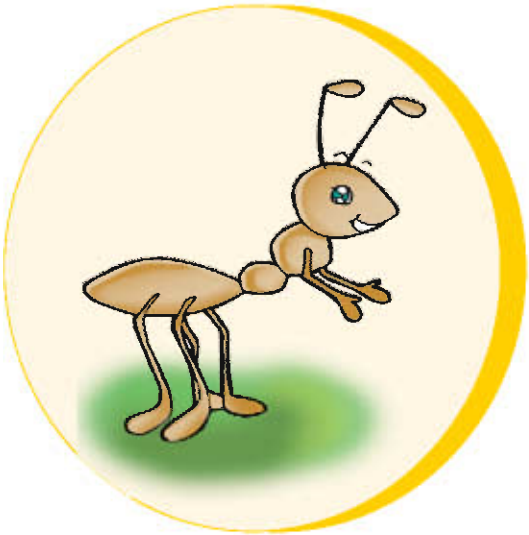

لوّن:

١ ١ ١ ١

أكتب العدد ١ :

١	١	١	١	١	١	١
١	١	١	١	١	١	١
١						
١						
١						

AL-ROWAD BOOK MAKERS
AL-ROWAD FOR PUBLISHING & DISTRIBUTION

تعلم :

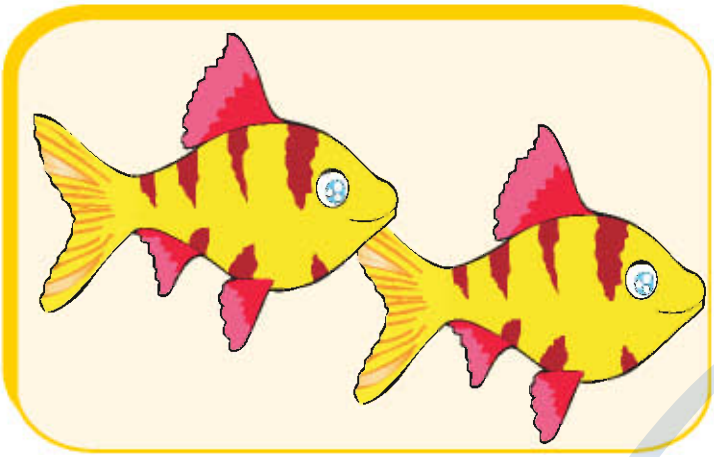

٢

لوّن:

٢ ٢ ٢ ٢

ضع ◯ حول الصورة التي تحتوي عنصرين :

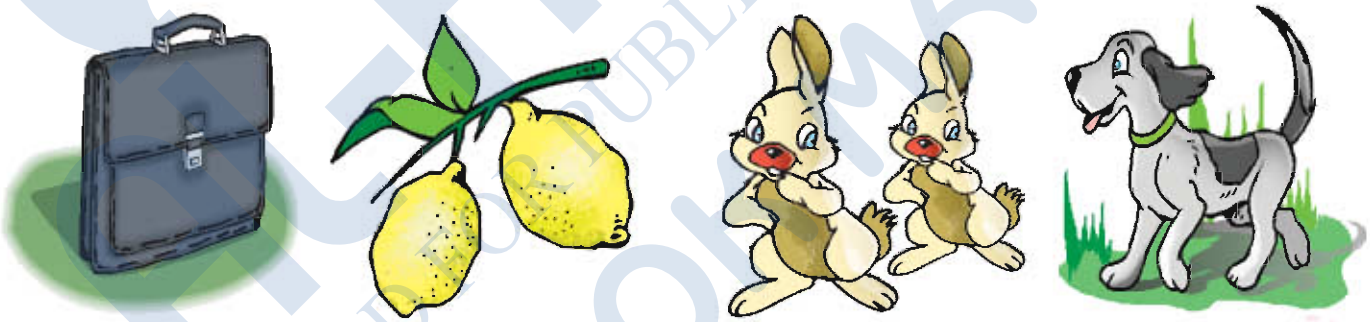

لوّن ◯ أسفل الصورة التي تحتوي عنصرين :

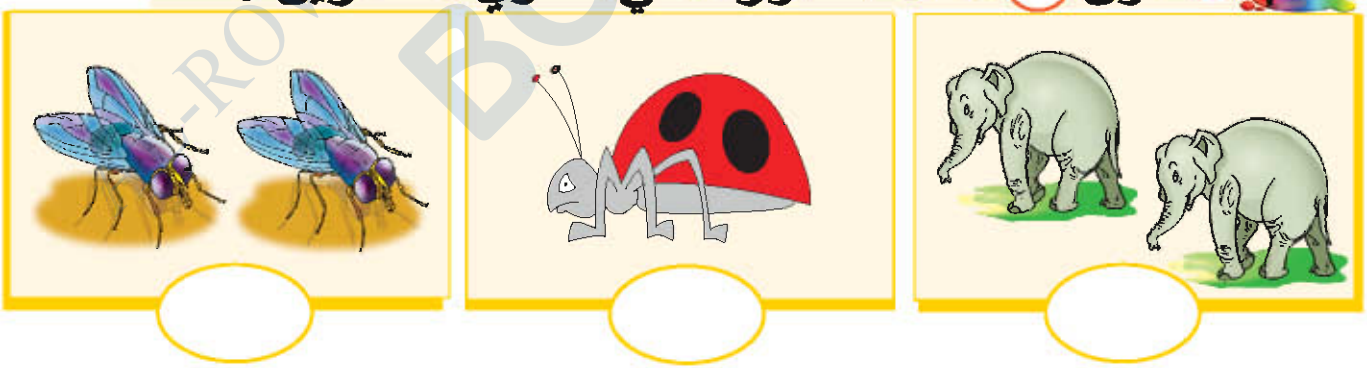

AL-ROUAD PUBLISHING & DISTRIBUTION
AL-ROUAD BOOKMAKERS

أكتب العدد ٢ :

٢	٢	٢	٢	٢	٢	٢
٢	٢	٢	٢	٢	٢	٢
٢						
٢						
٢						
٢						

ضع ◯ حول العدد المناسب:

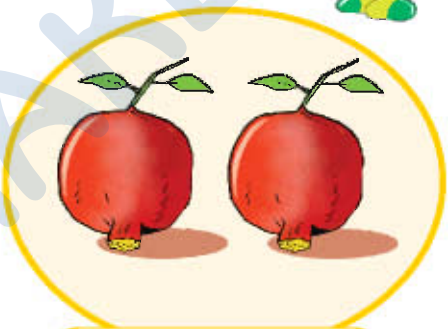

١ ٢

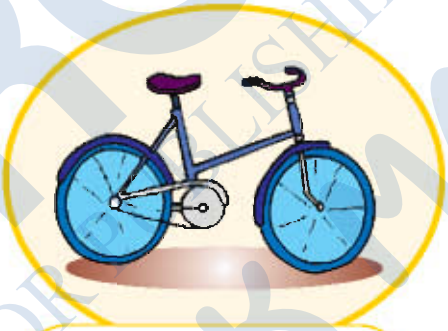

١ ٢

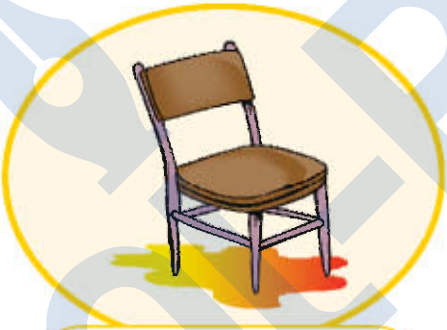

١ ٢

أكتب العدد المناسب :

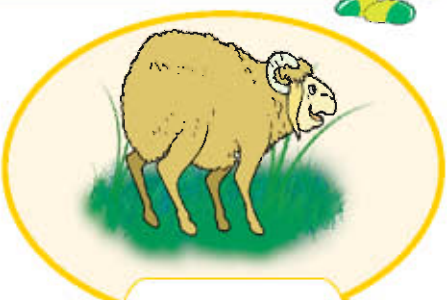

.....

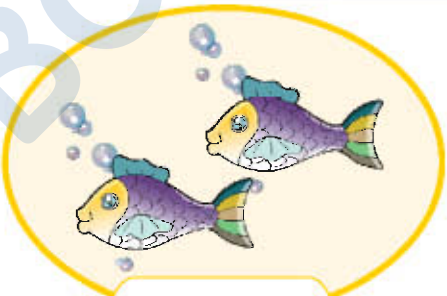

.....

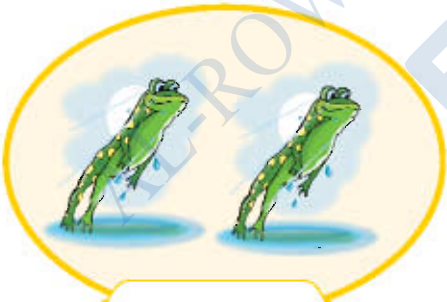

.....

AL-ROWAD PUBLISHING & DISTRIBUTION FOR BOOKMAKERS

تعلم :

٣

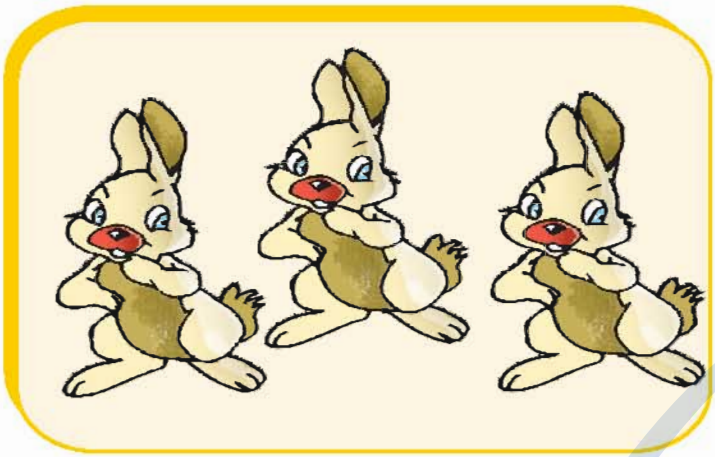

لوّن:

٣ ٣ ٣ ٣

ضع ◯ حول الصورة التي تحتوي على ٣ عناصر :

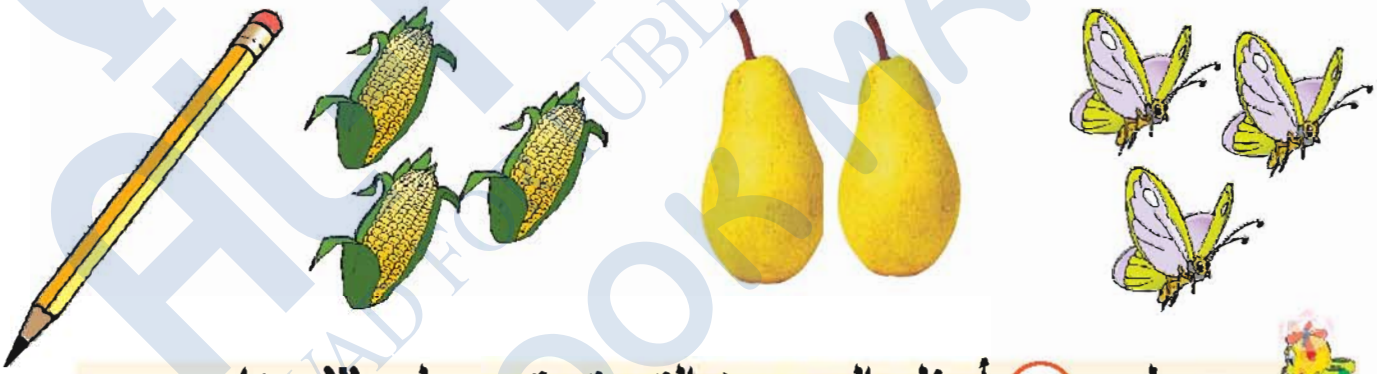

لون ◯ أسفل الصورة التي تحتوي على ٣ عناصر :

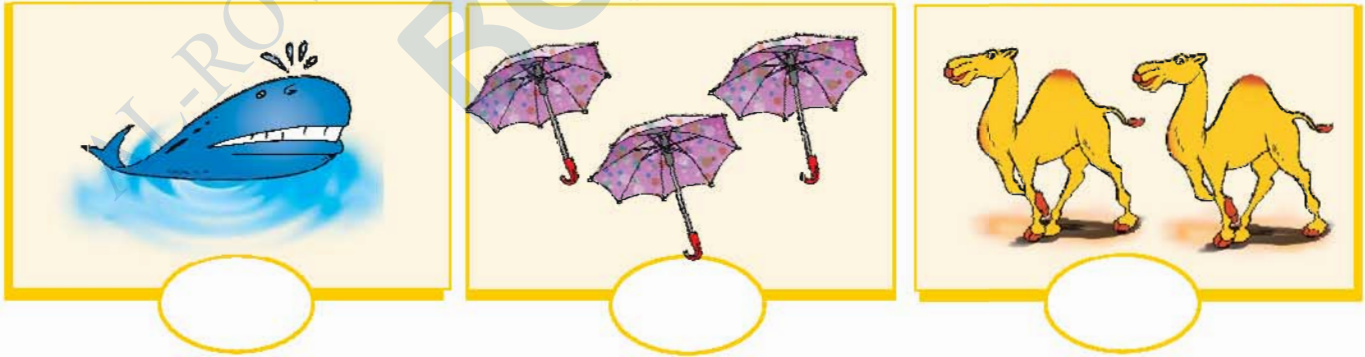

AL-ROWAD PUBLISHING & DISTRIBUTION
AL-ROWAD BOOKMAKERS

أكتب العدد ٣ :

٣	٣	٣	٣	٣	٣	٣
٣	٣	٣	٣	٣	٣	٣
٣						
٣						
٣						
٣						

ضع ◯ حول العدد المناسب:

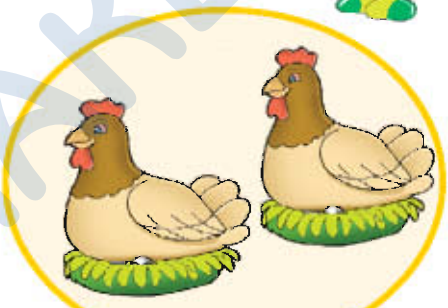

١ ٢ ٣

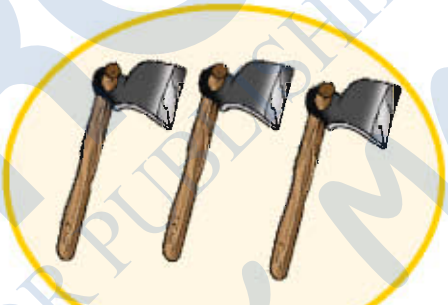

١ ٢ ٣

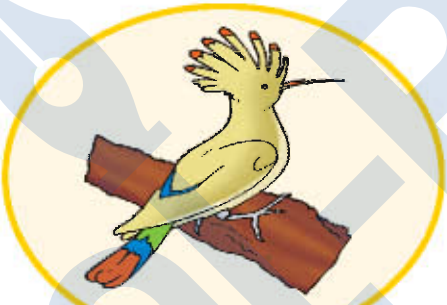

١ ٢ ٣

أكتب العدد المناسب :

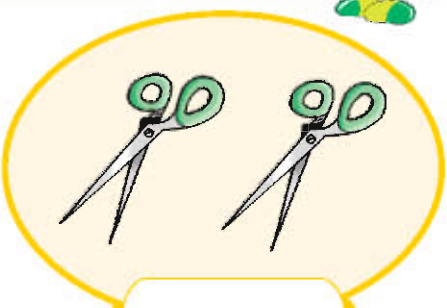

.....

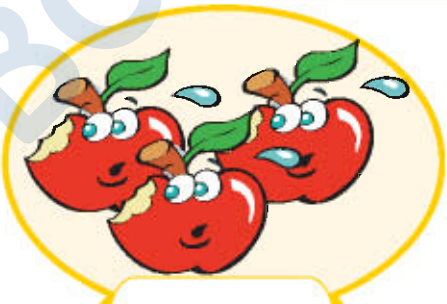

.....

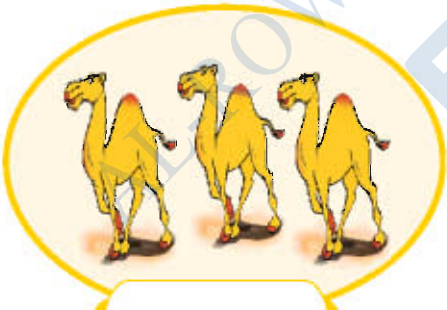

.....

AL ROWAD FOR PUBLISHING & DISTRIBUTION
BOOK MAKERS

تعلم :

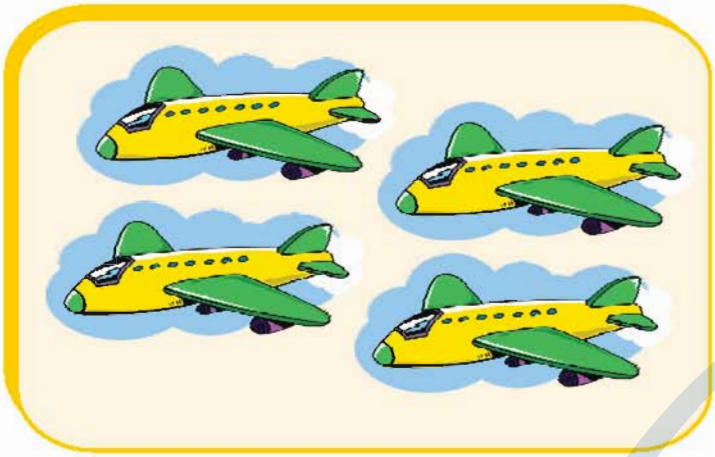

٤

لوّن:

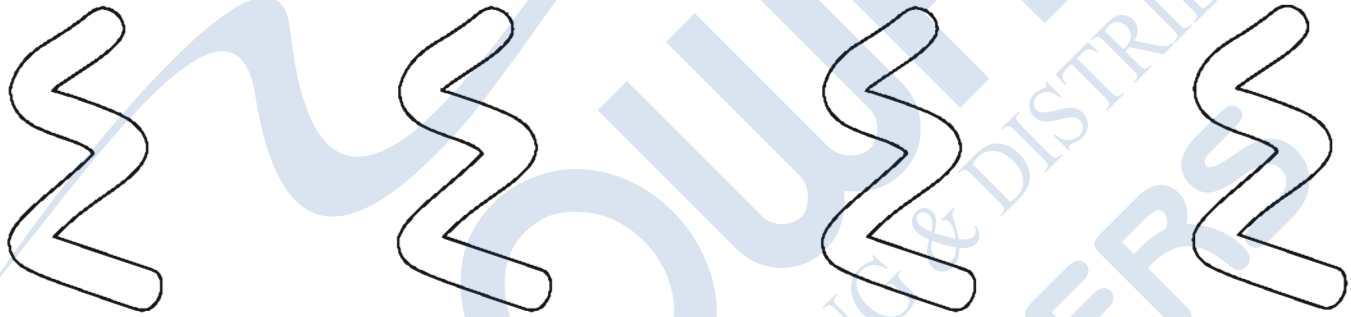

ضع ◯ حول الصورة التي تحتوي على ٤ عناصر :

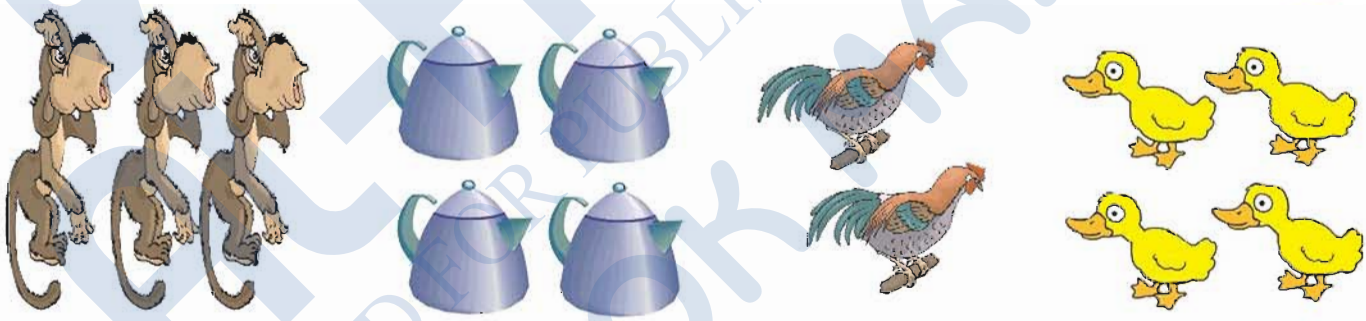

لون ◯ أسفل الصورة التي تحتوي على ٤ عناصر :

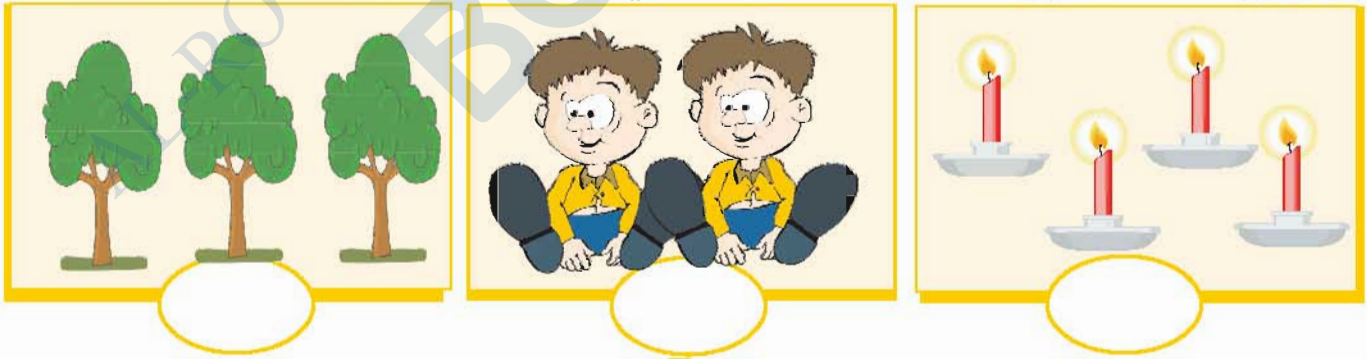

AL-BOUHAD BOOK MAKERS
AL-BOUHAD FOR PUBLISHING & DISTRIBUTION

أكتب العدد ٤ :

٤	٤	٤	٤	٤	٤	٤
٤	٤	٤	٤	٤	٤	٤
٤						
٤						
٤						
٤						

ضع ◯ حول العدد المناسب:

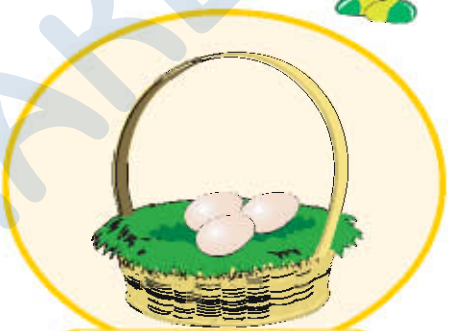

٢ ٣ ٤

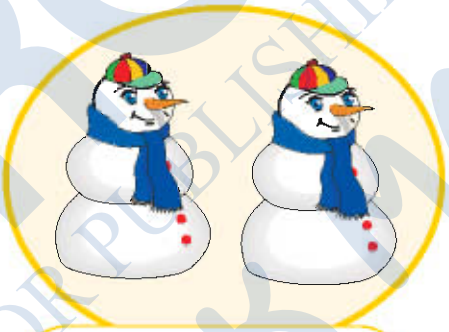

٢ ٣ ٤

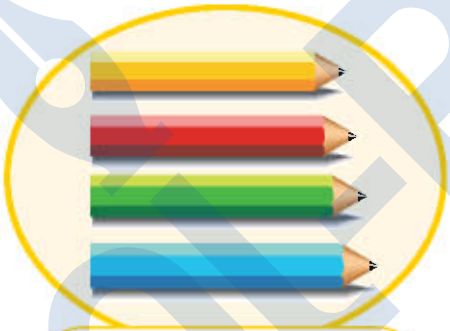

٢ ٣ ٤

أكتب العدد المناسب :

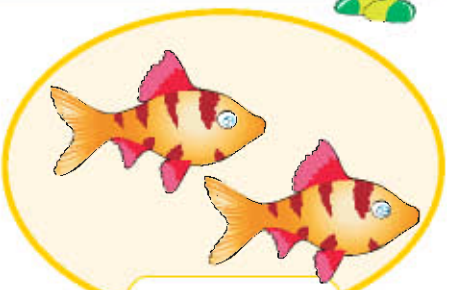

.....

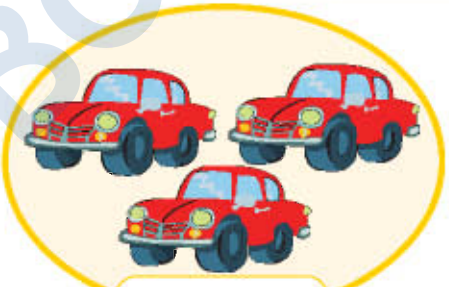

.....

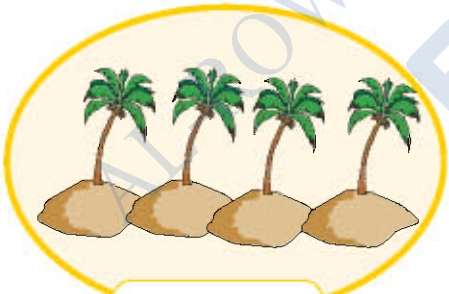

.....

AL ROWAD FOR PUBLISHING & DISTRIBUTION
AL ROWAD BOOKMAKERS

تعلم :

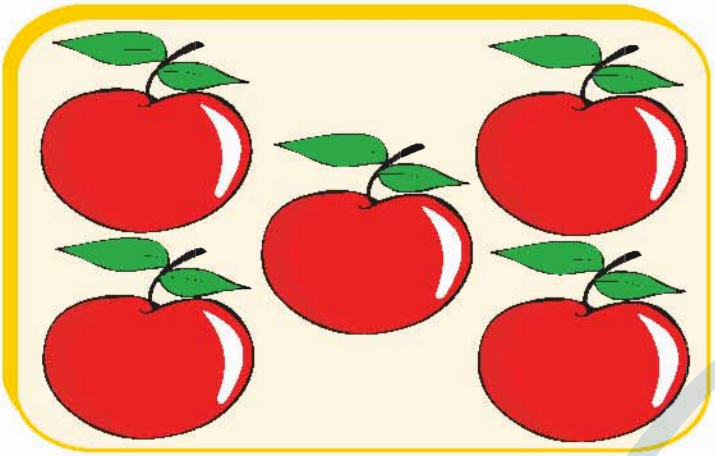

٥

لوّن:

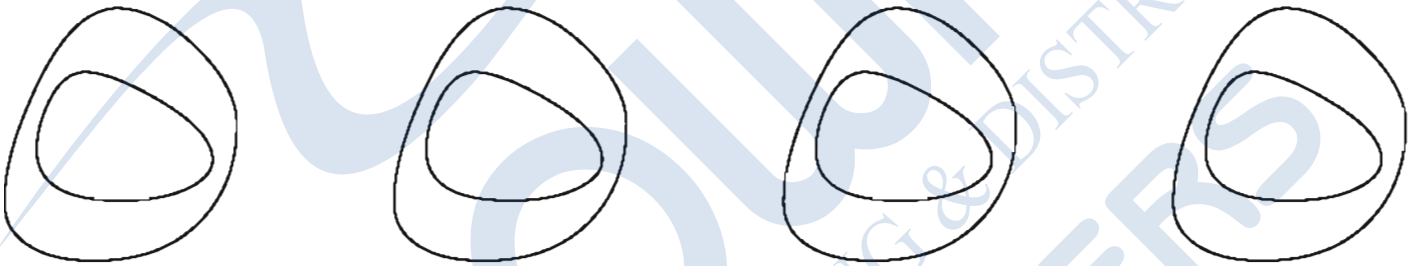

ضع ◯ حول الصورة التي تحتوي على ٥ عناصر :

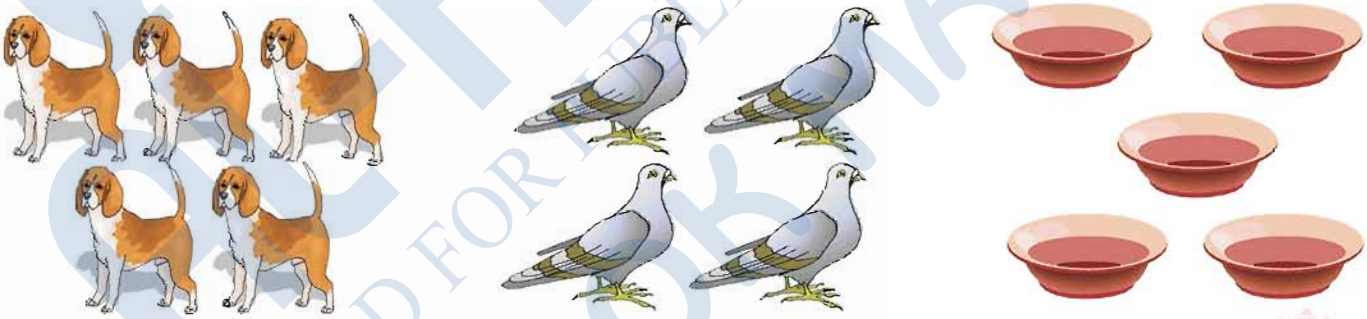

لون ◯ أسفل الصورة التي تحتوي على ٥ عناصر :

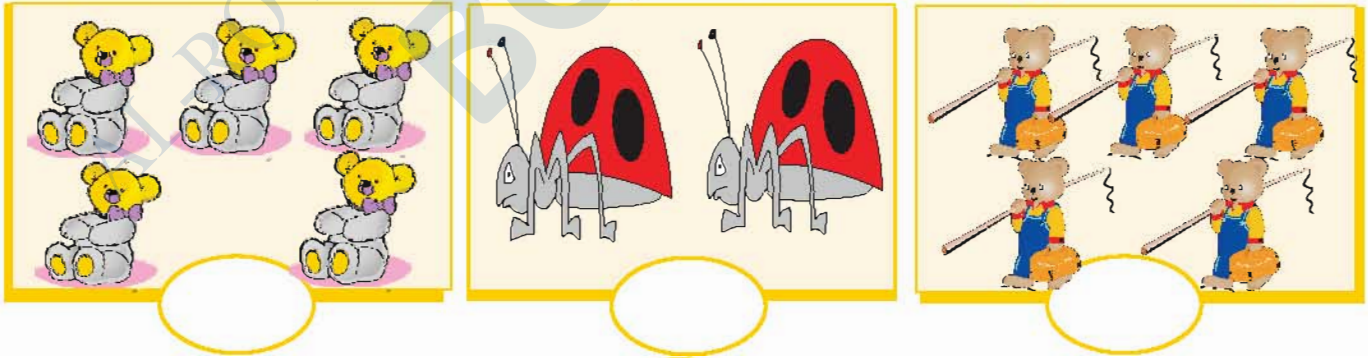

AL ROWAD FOR PUBLISHING & DISTRIBUTION BOOK MAKERS